أ : العيد شفيق

مدرسة كرداوي الحبيب الإبتدائية (مقاطعة بوقيراط 4) المستوى : السنة الأولى إبتدائي

الموسم الدراسي : 2016/ 2017 التلميذ:

إختبار الفصل الثاني في الرياضيات

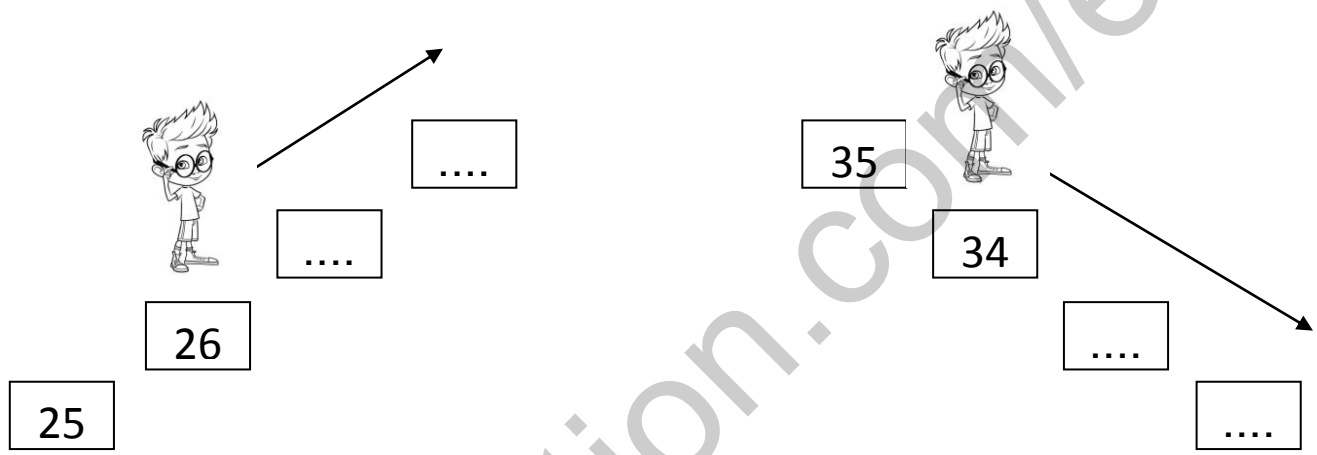

2 ن

* أساعد الولد ليصعد إلى أعلى الدرج ثم لينزل أيضا :

3 ن

* أحسب ثم أكتب في جدول العشرات و الوحدات :

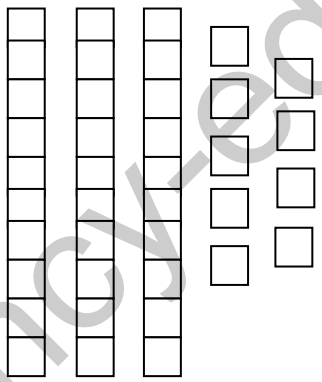

ع	و
....	....

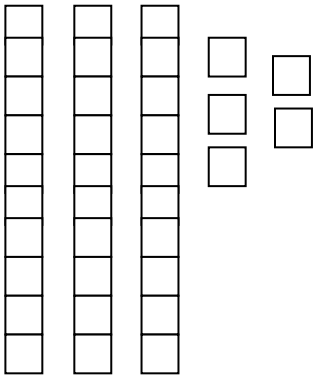

ع	و
....	....

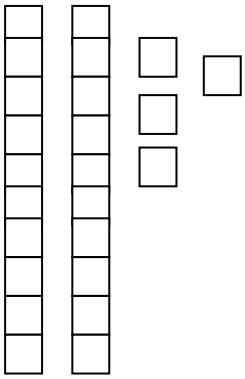

ع	و
....	....

ency-education.com/exams

1.5 ن

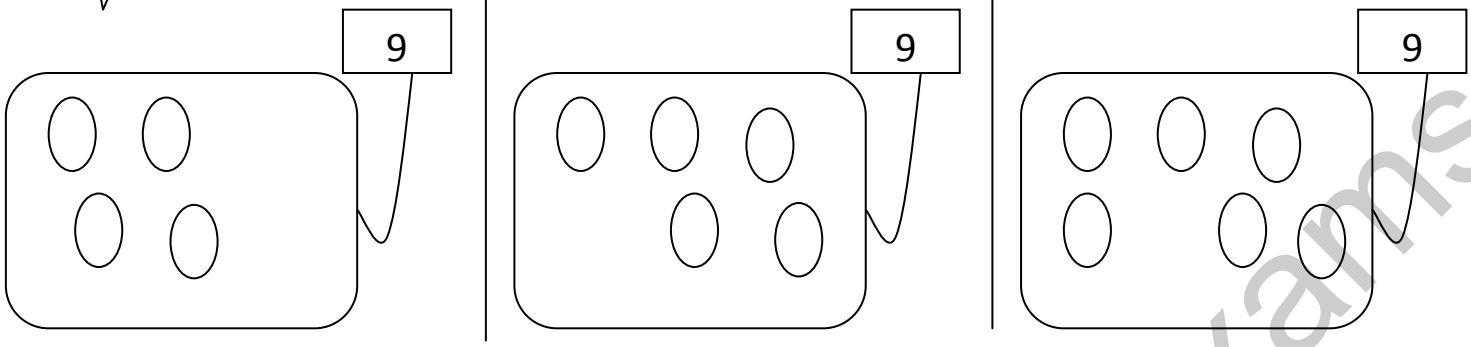

* أكمل رسم الأشكال الناقصة :

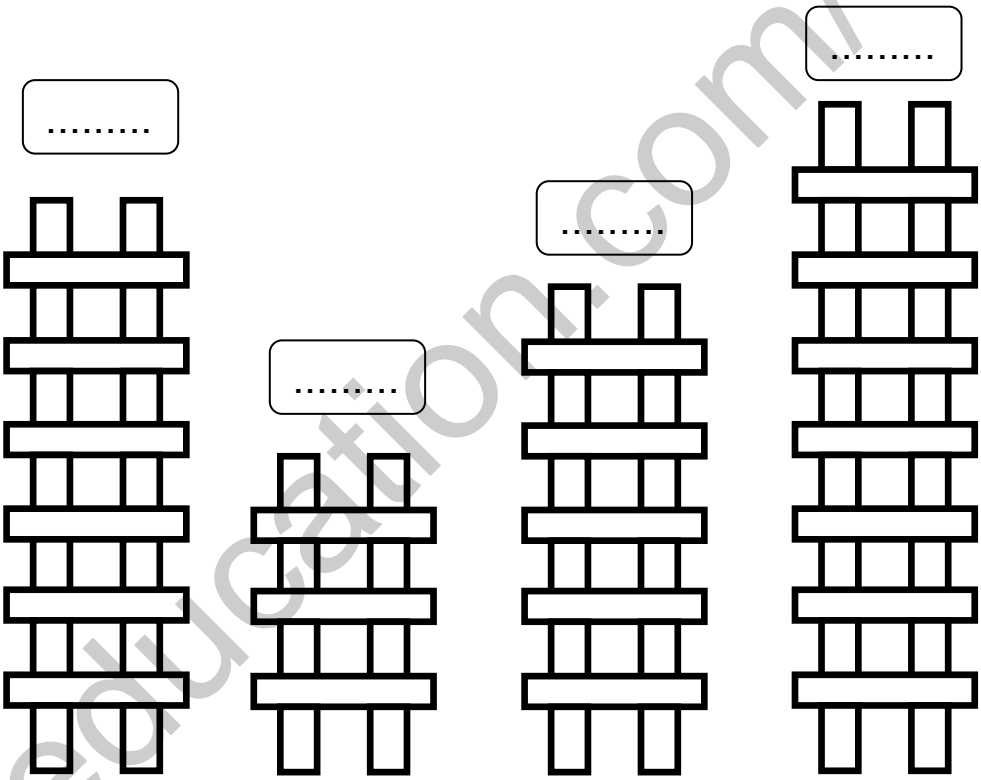

2 ن

* رتب هذه السلالم من الأطول إلى الأقصر:

1.5 ن

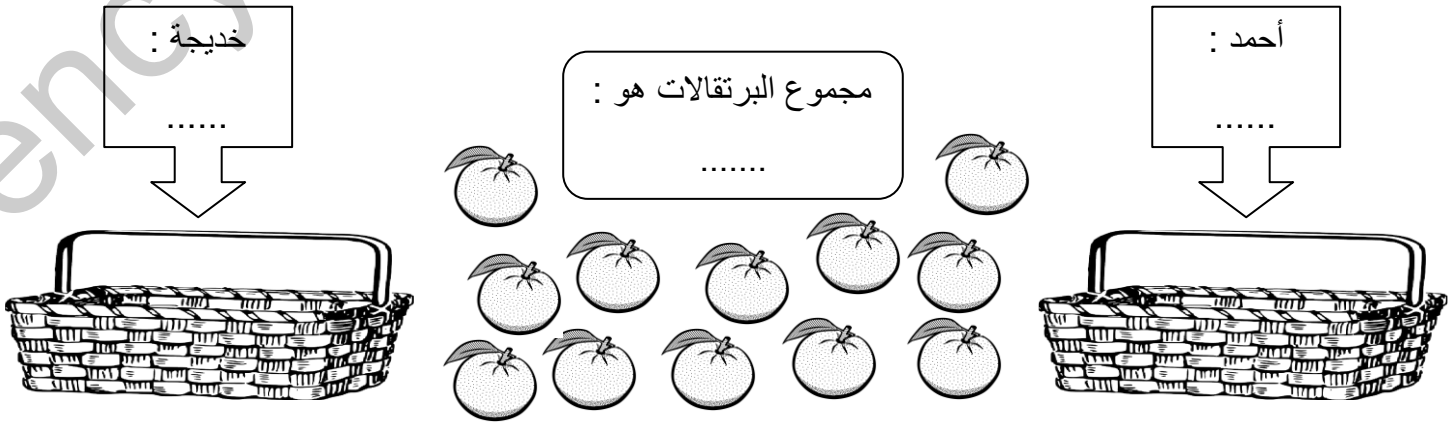

* سيتقاسم الشارف و أمال هاته البرتقالات بالتساوي ، كم سيضع كل واحد منهما من برتقالة في سلته ؟

ency-education.com/exams